בס"ד

אשליות אופטיות נוספות!

1.

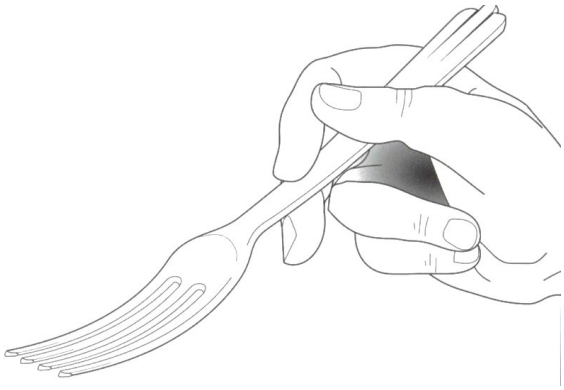

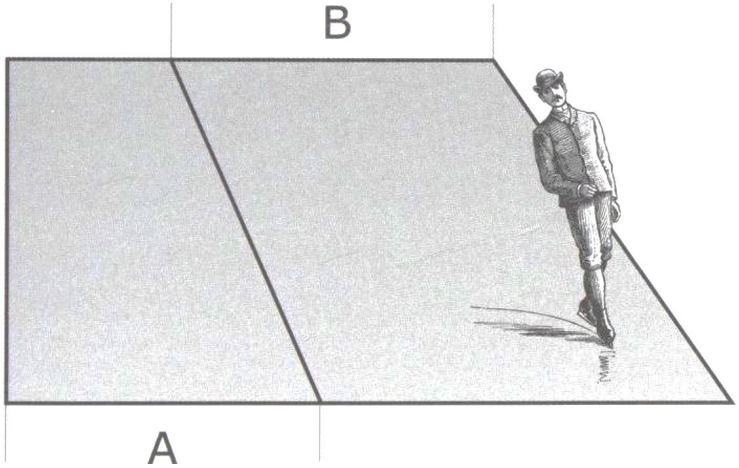

כמה שיניים למזלג?

2.

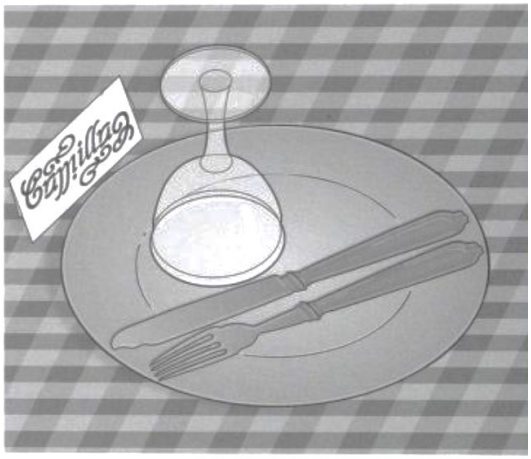

מה יותר ארוך הקו שמעל A או הקו שמתחת לB

3.

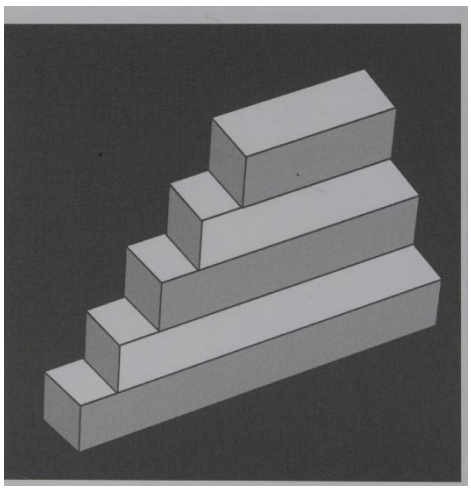

האם הכוס נמצא על הצלחת או ליד הצלחת? הפכו את הדף ותראו!

4.

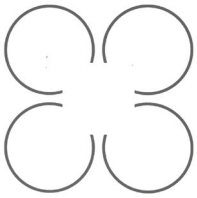

כמה מדרגות יש כאן ?>>>>>>

5.

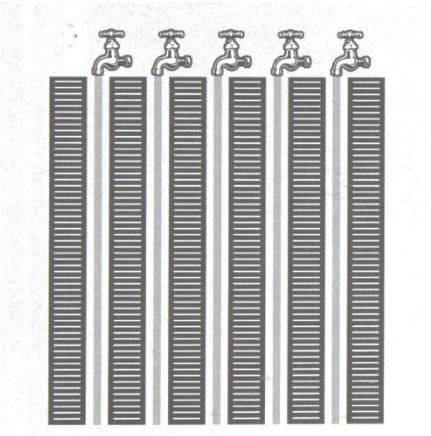

האם יש כאן ריבוע לבן? <<<<<<<<<<<<<<<<<<<<<

6.

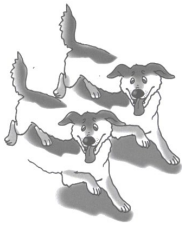

התבוננו במים שיוצאים מן הברזים האם הם זורמים?

7.

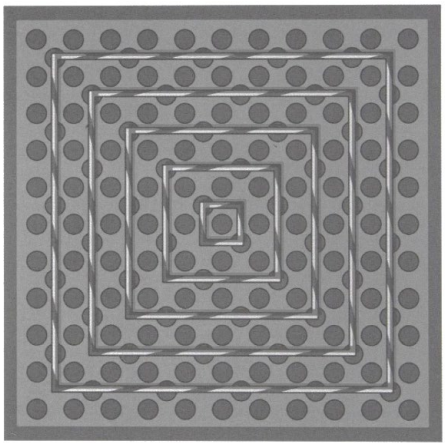

כמה כלבים יש בציור?

8.

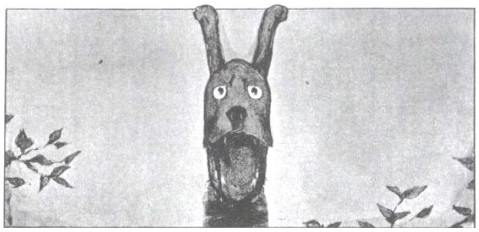

האם אנחנו רואים פה ריבוע בתוך ריבוע, או אולי זה בכלל ספירלה?

9.

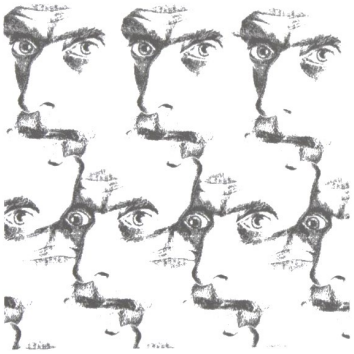

האם אתם רואים פה כלב או חתול?

לאחר התבוננות תהפכו את הבת ותתבוננו שוב!

10. כמה פרצופים אתם רואים פה? הצלחתם לספור? כעת תהפכו את הדף והתבוננו שוב!